Cm2

Nom : .....

Date : .....

- Reconnaître, décrire et nommer les figures et solides usuels

Fiche 13a

Géométrie

Corrigé

Reconnaître et décrire des solides

1 Classe ces solides en deux groupes

Les polyèdres :

2 -5 -6 -7 -8

Les non polyèdres

1 -3 -4

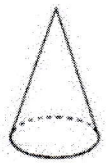

1 Le cône

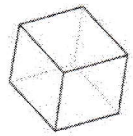

2 Le cube

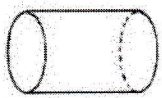

3 Le cylindre

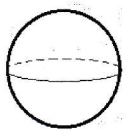

4 La sphère

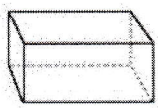

5 Le pavé

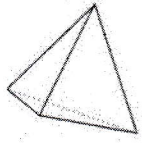

6 Le tétraèdre

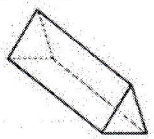

7 Le prisme

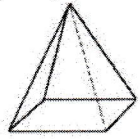

8 La pyramide

2 Complète le tableau

Solide	Nombre de faces	Nombre de sommets	Nombre d'arêtes
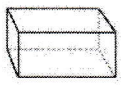 pavé	6	8	12
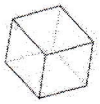 cube	6	8	12
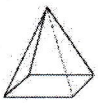 pyramide	5	5	8
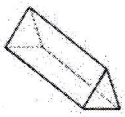 prisme	5	6	9
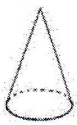 cône	2	1	1